Frequenze relative e diagrammi a torta

L’indagine sui mezzi di trasporto

I ragazzi e le ragazze hanno gusti diversi?

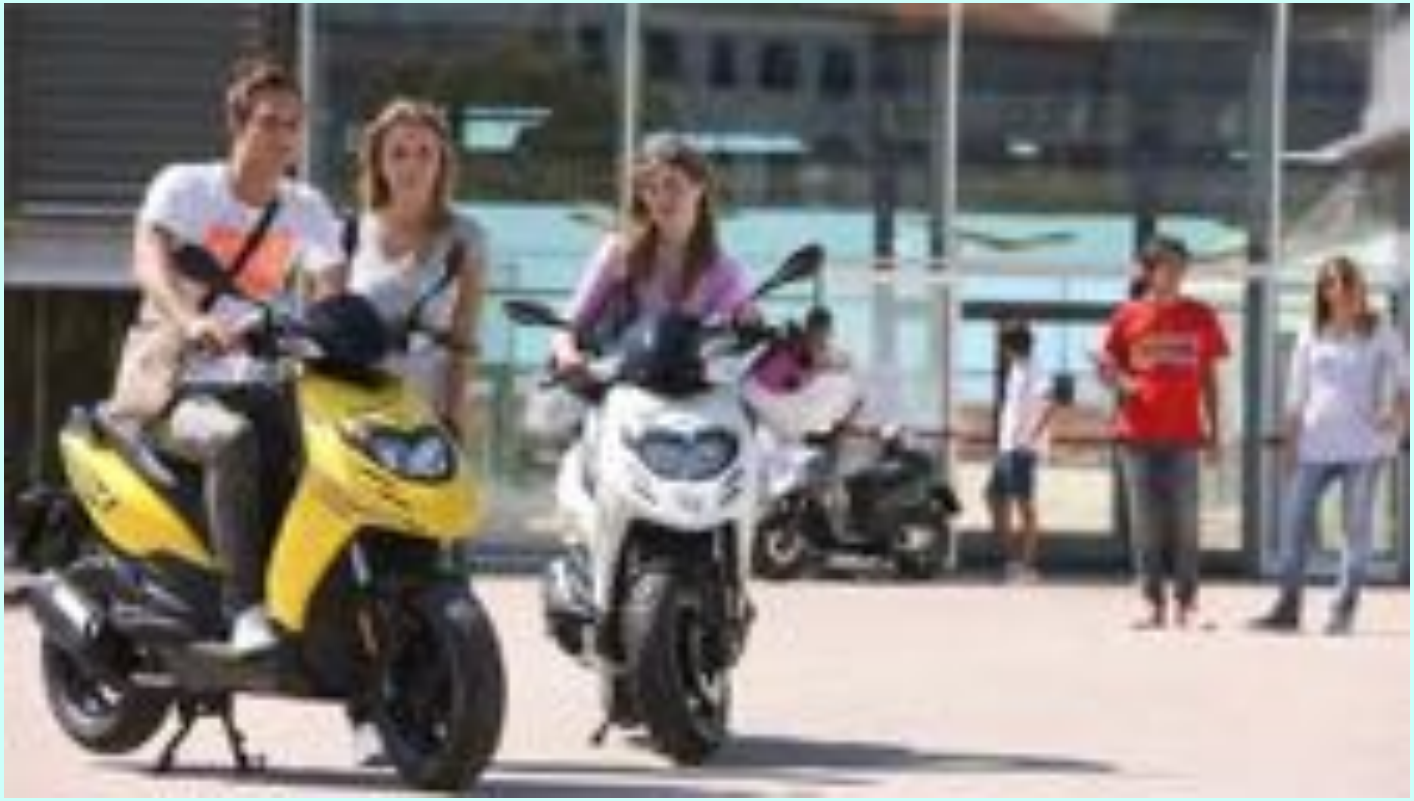

Preferenze di ragazze e ragazzi

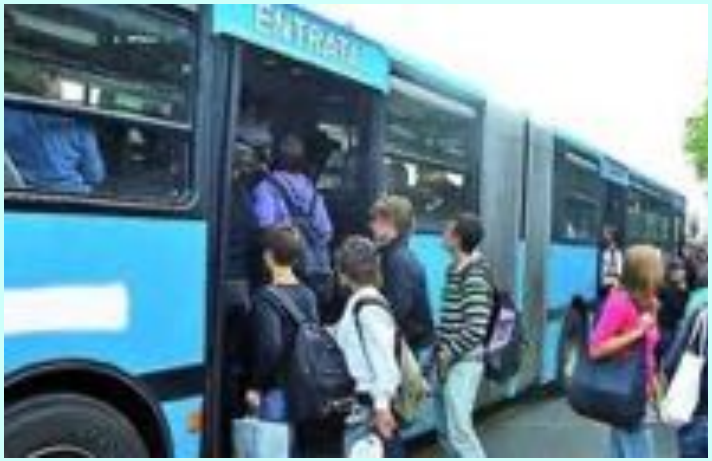

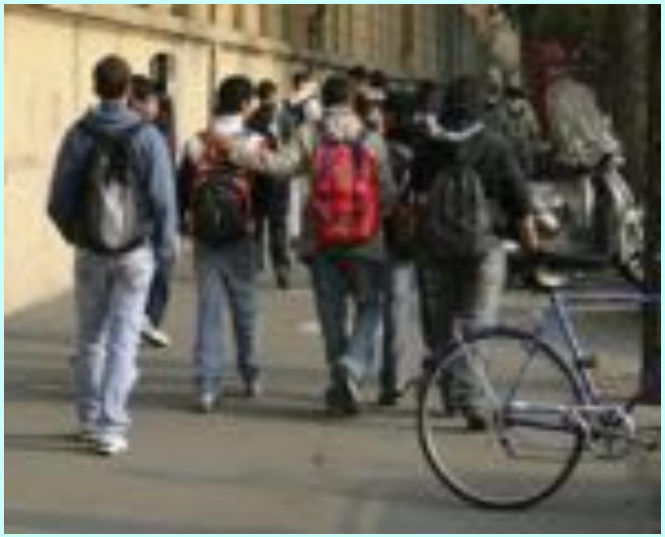

Esamino di nuovo le risposte alla domanda:
'Con quale mezzo di trasporto preferisci arrivare a scuola?'

Separo le risposte delle ragazze da quelle dei ragazzi

Le risposte di ragazzi e ragazze

Mezzo di trasporto	Frequenza F	
	Ragazze	Ragazzi
A piedi	4	6
Bicicletta	2	3
Automobile	3	1
Altro	1	5
Totale	10	15

Sono di più i ragazzi che vanno a piedi

Concludo:

In questa classe i ragazzi vanno a piedi più delle ragazze.

Ho ragionato bene?

Ho ignorato un'informazione

Mezzo di trasporto	Frequenza F	
	Ragazze	Ragazzi
A piedi	4	6
Bicicletta	2	3
Automobile	3	1
Altro	1	5
Totale	10	15

Sono di più i ragazzi che vanno a piedi

Sono di più anche i ragazzi in classe

Per esaminare meglio la situazione

Valuto ogni frequenza F *relativamente* al totale N di studenti esaminati.

Mezzo di trasporto	Frequenza F	
	Ragazze	Ragazzi
A piedi	4	6
Totale N	10	15
Frequenza relativa al totale	$\frac{4}{10}$	$\frac{6}{15}$

In generale

$$\text{Frequenza relativa } F_r = \frac{F}{N}$$

Per esaminare meglio la situazione

Confronto le frequenze relative

Mezzo di trasporto	Frequenza F	
	Ragazze	Ragazzi
A piedi	4	6
Totale N	10	15
Frequenza relativa al totale	$\frac{4}{10}$	$\frac{6}{15}$

Ragazzi e ragazze preferiscono ugualmente andare a piedi.

$$\frac{4}{10} = \frac{2}{5}$$

$$\frac{6}{15} = \frac{2}{5}$$

Attenzione

Frequenza assoluta F **di una risposta è:**
il numero di volte che la risposta compare in una rilevazione statistica.
Per descrivere in modo sintetico 'i gusti' di un solo gruppo di persone.

Frequenza relativa F_r **di una risposta in un gruppo di N persone è:**
il rapporto F/N fra la frequenza assoluta F e il numero N di persone.

Per confrontare 'i gusti' di due o più gruppi che non sono composti da uno stesso numero di persone.

Come scrivere la frequenza relativa

La frequenza relativa è un rapporto fra due numeri naturali; ecco tre esempi per richiamare come scriverla.

ESEMPIO 1

MEZZI DI TRASPORTO PREFERITI DAI RAGAZZI

		Frequenza relativa F_r		
Mezzo di trasporto	**Frequenza F**	*Frazione*	*Numero decimale*	*Percentuale*
Bicicletta	3	$\frac{3}{15}$	0,20	20%
Totale N = 15				

Eseguo la divisione 3:15 = 0,20

Scrivo una frazione con denominatore 100 0,20 = 20/100 = 20%

Risultato esatto con due cifre dopo la virgola

Come scrivere la frequenza relativa

ESEMPIO 2

MEZZI DI TRASPORTO PREFERITI DAI RAGAZZI

		Frequenza relativa F_r		
Mezzo di trasporto	**Frequenza F**	*Frazione*	*Numero decimale*	*Percentuale*
Automobile	1	$\frac{1}{15}$	0,07	7%
Totale N = 15				

Eseguo la divisione
1:15 ≅ 0,07

Scrivo una frazione con denominatore 100
0,07 = 7/100 = 7%

Risultato arrotondato con due cifre dopo la virgola
1 : 15 =0,066666666...

Come scrivere la frequenza relativa

ESEMPIO 3

MEZZI DI TRASPORTO PREFERITI DAI RAGAZZI

		Frequenza relativa F_r		
Mezzo di trasporto	**Frequenza F**	*Frazione*	*Numero decimale*	*Percentuale*
Altro	5	$\frac{5}{15}$	0,33	33%
Totale N = 15				

Eseguo la divisione
5:15 ≅ 0,33

Scrivo una frazione con denominatore 100
0,33 = 33/100 = 33%

Risultato arrotondato con due cifre dopo la virgola
5 : 15 = 0,33333333...

Attività. Diagrammi a torta

Completa la scheda di lavoro per descrivere con un nuovo grafico gli esiti dell'indagine statistica.

Che cosa hai ottenuto

Diagramma a torta

Per disegnare un diagramma a torta divido un cerchio in 100 parti uguali.

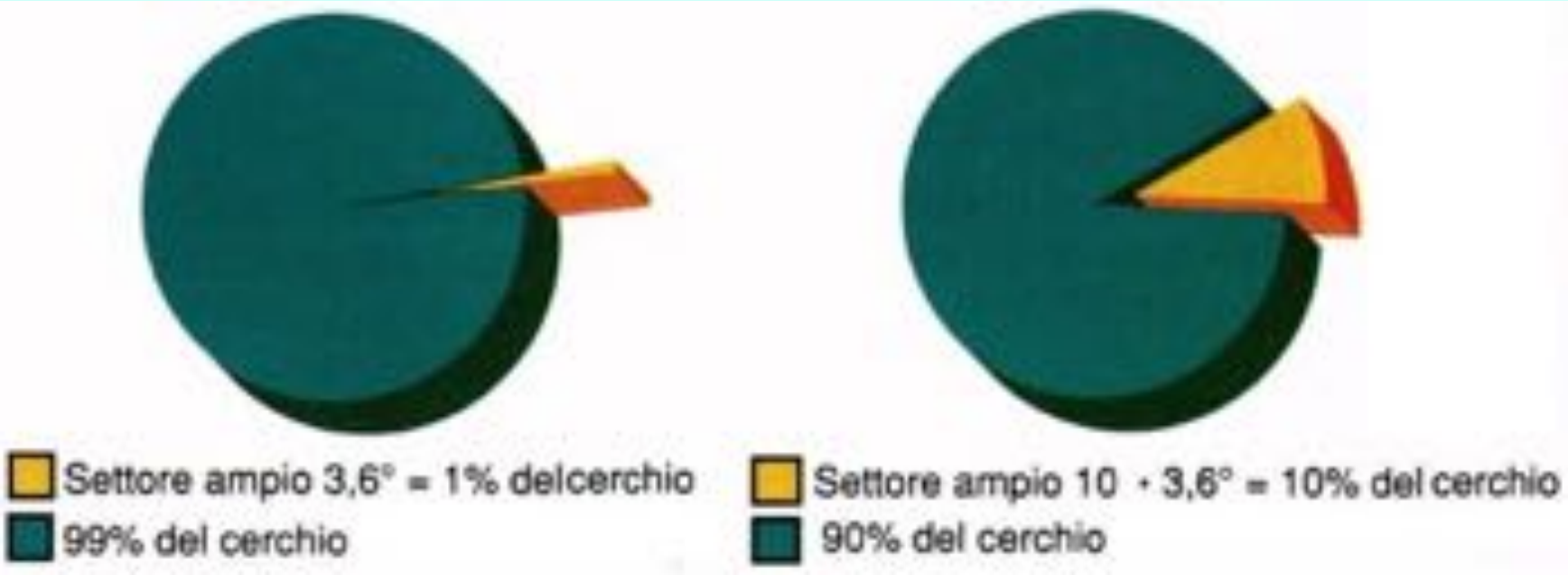

Il diagramma a torta prende in vari testi altri nomi:
'diagramma a settori circolari, diagramma circolare, …

Diagramma a torta

Mezzo di trasporto	RAGAZZE	
	Frequenza relativa	
	Percentuale	*Angolo*
A piedi	40%	**40** · (3,6)° = 144°
Bicicletta	20%	**20** · (3,6)° = 72°
Automobile	30%	**30** · (3,6)° = 108°
Altro	10%	**10** · (3,6)° = 36°
Totale	100%	360°

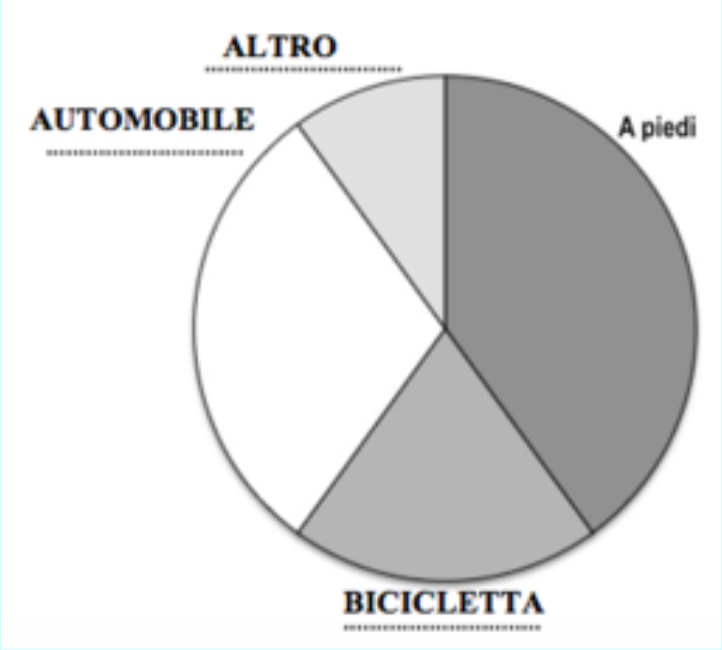

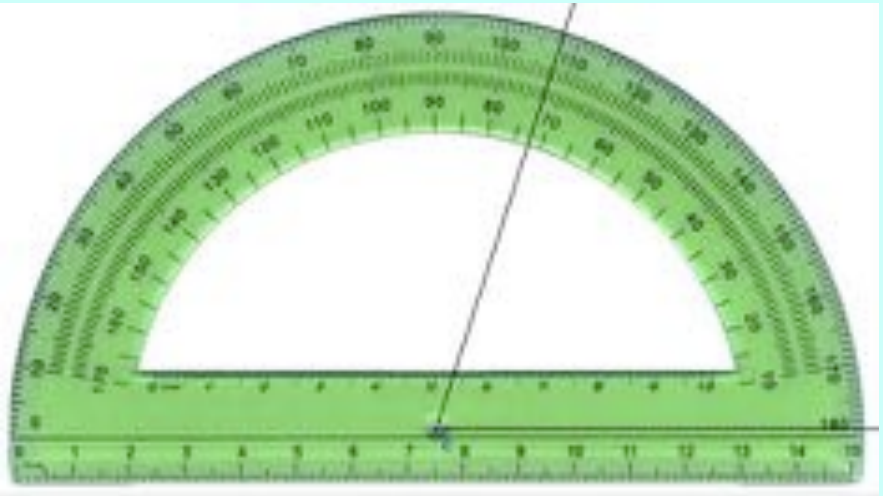

Misuro gli angoli con il goniometro e completo con i nomi dei mezzi di trasporto

Competenze su diagrammi a torta

Importante

- saper leggere diagrammi a torta ‘a colpo d’occhio’;
- coordinare frazioni, numeri decimali e percentuali.

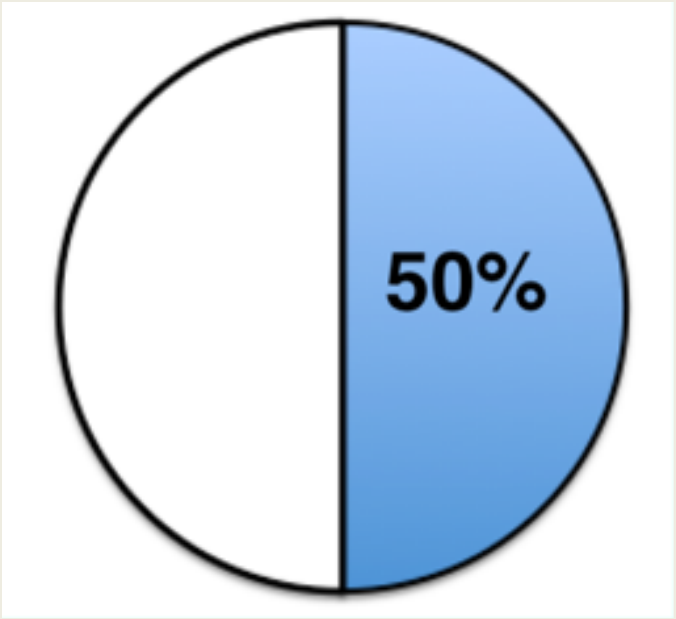

$$\frac{1}{2} = 0,5 = \frac{50}{100} = 50\%$$

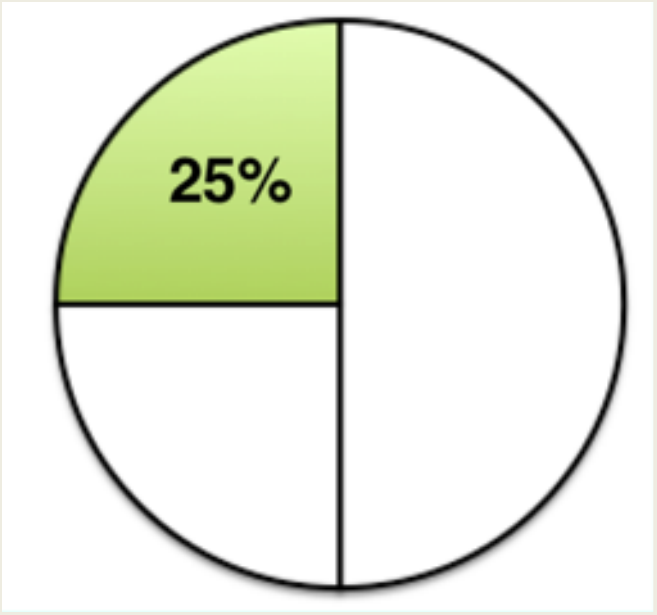

$$\frac{1}{4} = 0,25 = \frac{25}{100} = 25\%$$

Riflessioni su tabelle e diagrammi a torta

Una nuova indagine

Per decidere quali attività sportive pomeridiane attivare, una scuola distribuisce ai suoi 500 studenti il seguente questionario.

Indica le attività sportive che desideri frequentare il pomeriggio:

calcetto ☐ palla a volo ☐ atletica leggera ☐

Ecco la tabella che raccoglie le risposte ottenute

Sport	*Frequenza*
Calcetto	240
Palla a volo	320
Atletica	80
Nessuno	160

Tabella con frequenze relative

Per organizzare i dati, ora decido di calcolare le frequenze relative e tracciare un diagramma a torta

	Frequenza relativa	
Sport	*Frazione*	*Percentuale*
Calcetto	$\frac{240}{500} = 0{,}48$	48%
Palla a volo	$\frac{320}{500} = 0{,}64$	64%
Atletica	*C'è qualcosa che non va! Con i primi due sport ha già superato il 100%.*	
Nessuno		

Che cosa è successo?

Nuova tabella con frequenze assolute

Rileggo uno dei questionari

Indica le attività sportive che desideri frequentare il pomeriggio:

calcetto ☒ palla a volo ☒ atletica leggera ☐

Alcuni dei 500 studenti hanno scelto più di uno sport.

Completo la tabella iniziale con la somma delle frequenze

Sport	*Frequenza*
Calcetto	**240**
Palla a volo	**320**
Atletica	**80**
Nessuno	**160**
Totale	**800**

Totale delle scelte su tutti i questionari

Nuova tabella con frequenze relative

Allora correggo l'errore e calcolo le frequenze relativamente al totale 800.

	Frequenza relativa	
Sport	*Frazione*	*Percentuale*
Calcetto	$\frac{240}{800} = 0{,}30$	30%
Palla a volo	$\frac{320}{800} = 0{,}40$	40%
Atletica	$\frac{80}{800} = 0{,}10$	10%
Nessuno	$\frac{160}{800} = 0{,}20$	20%
Totali	$\frac{800}{800} = 1$	100%

Il diagramma a torta

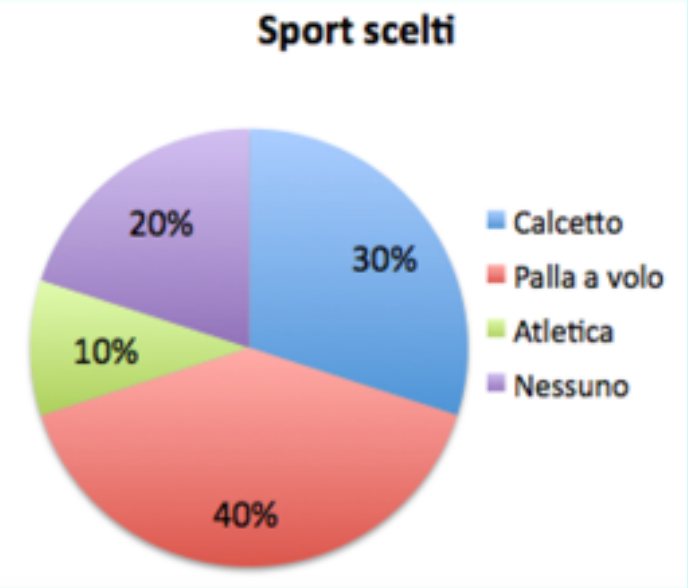

Poi traccio il diagramma a torta e lo faccio vedere al collega che deve organizzare le attività sportive

Dice il collega: '*Ecco l'informazione che mi serve subito: il 40% dei 500 studenti ha scelto la palla a volo; organizzo per 200 studenti che giocano a palla a volo'.*

Va bene così?

Un errore

No! Non va bene

Gli studenti che hanno scelto palla a volo NON sono 200! Sono invece 320.

Sport	*Frequenza*
Calcetto	240
Palla a volo	320
Atletica	80
Nessuno	160
Totale	800

Dove è l'errore?

Un errore

Il collega ha pensato le frequenze relative al totale di 500 studenti; invece io avevo calcolato le frequenze relative al totale delle 800 scelte sui questionari, ... ma non l'ho detto!

	Frequenza relativa	
Sport	*Frazione*	*Percentuale*
Calcetto	$\frac{240}{800} = 0{,}30$	30%
Palla a volo	$\frac{320}{800} = 0{,}40$	40%
Atletica	$\frac{80}{800} = 0{,}10$	10%
Nessuno	$\frac{160}{800} = 0{,}20$	20%
Totali	$\frac{800}{800} = 1$	100%

$$40\% \text{ di } 800 = \frac{40}{100} \cdot 800 = 320$$

$$40\% \text{ di } 500 = \frac{40}{100} \cdot 500 = 200$$

Errore corretto

Ecco un modo più chiaro e utile per tutti di presentare i dati di questa indagine.

È stato distribuito a 500 studenti il seguente questionario

Indica le attività sportive che desideri frequentare il pomeriggio:
calcetto ☐ palla a volo ☐ atletica leggera ☐

Tutti gli studenti hanno risposto e le scelte sono nella tabella qui sotto

Sport	*Scelte*
Calcetto	**240**
Palla a volo	**320**
Atletica	**80**
Nessuno	**160**
Totale delle scelte	**800***

***Ogni studente poteva scegliere più di uno sport.**

Attenzione alla lettura di tabelle e grafici

Quando leggiamo i ‘sondaggi di opinione’ esaminiamo non solo le risposte, ma anche i quesiti posti.

Quando leggiamo le frequenze relative in percentuale, cerchiamo il totale e il suo significato!

Mentire con statistica e numeri veri

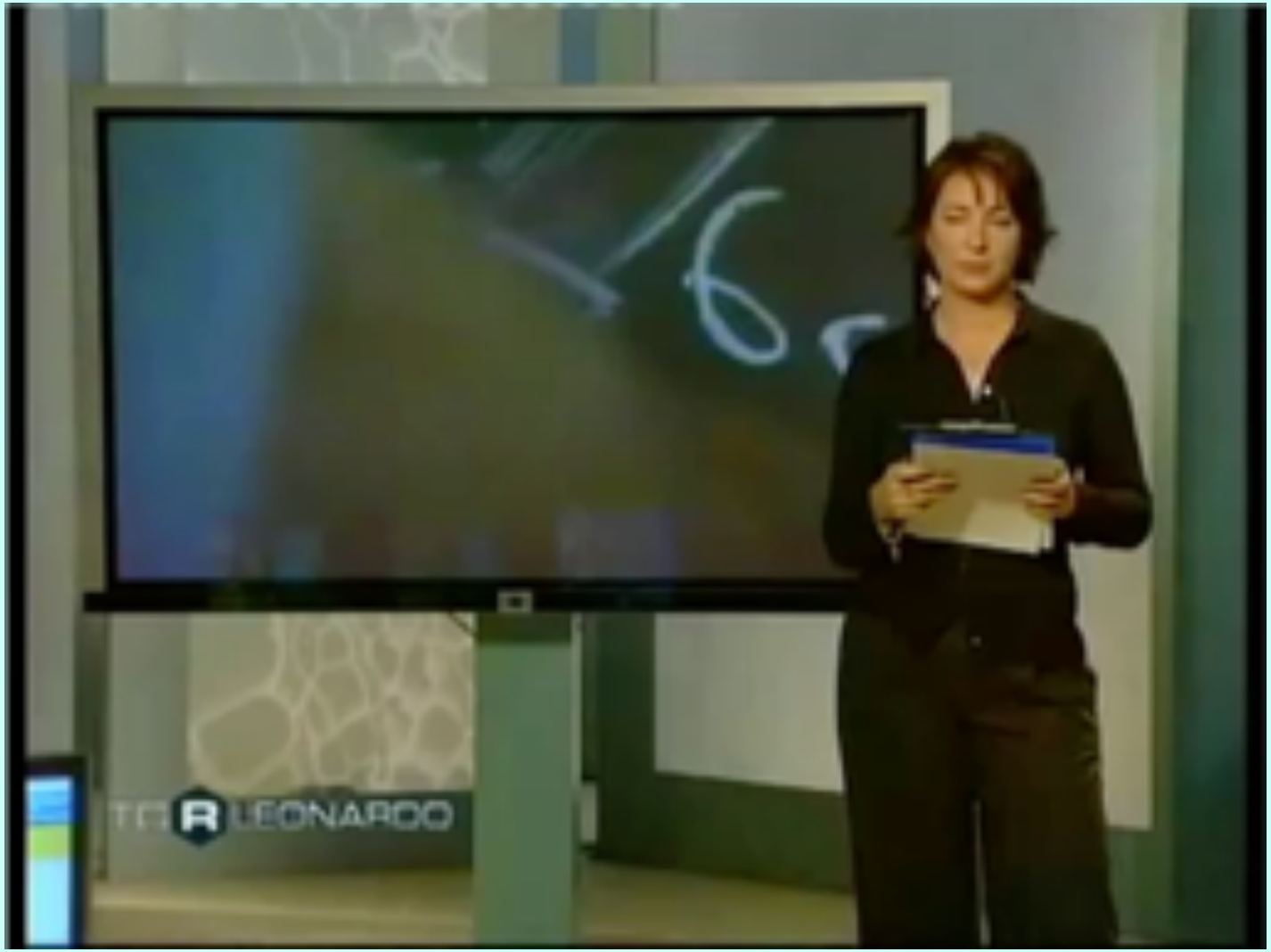

Diagramma a torta con Excel

Diagramma a torta con Excel

Ecco il diagramma a torta con Excel

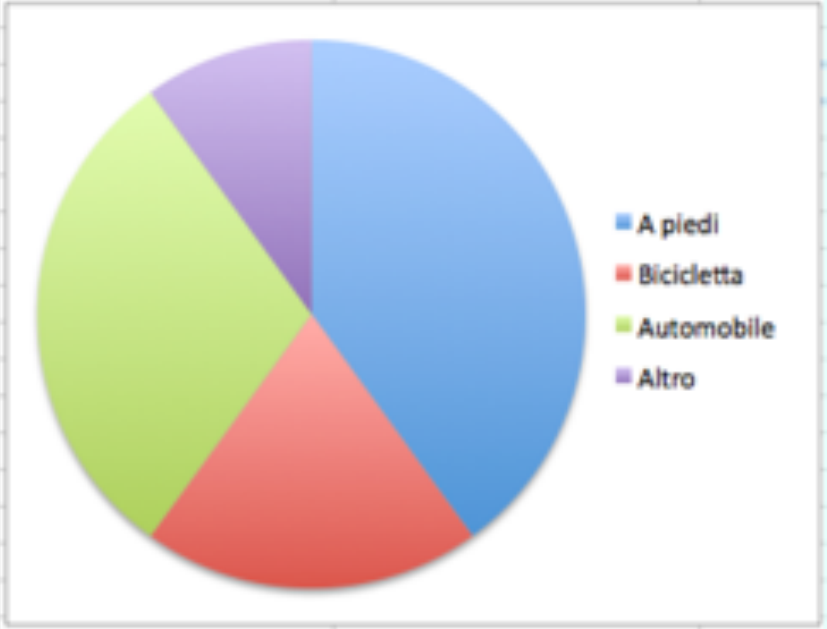

Mezzo di trasporto	Frequenza relativa
A piedi	40%
Bicicletta	20%
Automobile	30%
Altro	10%
Totale	100%

Che cosa succede se introduco un dato errato?

Diagramma a torta con Excel

Che cosa succede se introduco un dato errato?

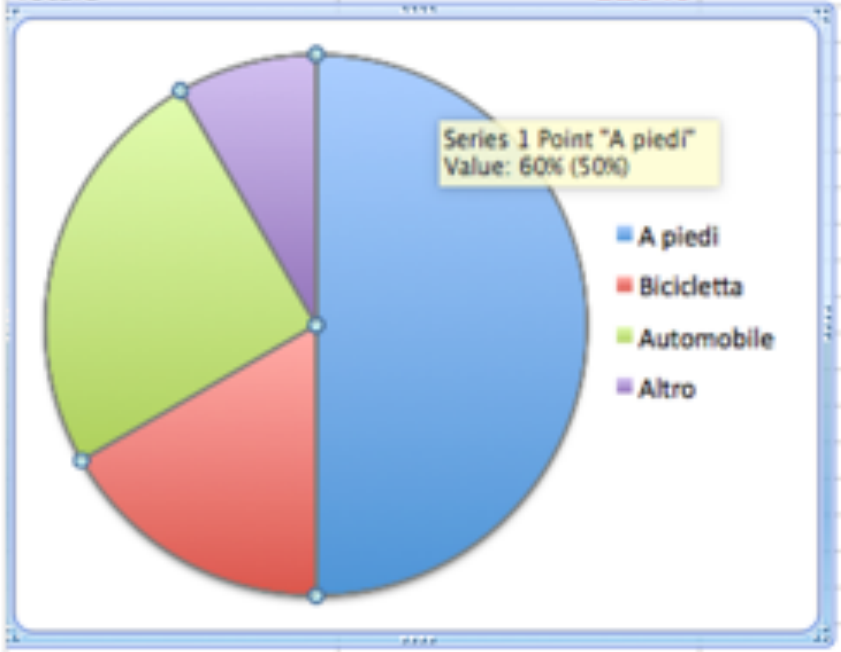

Mezzo di trasporto	Frequenza relativa
A piedi	60%
Bicicletta	20%
Automobile	30%
Altro	10%
Totale	120%

Il software dà automaticamente un diagramma 'modificato'. Solo se passo con il mouse sulla zona celeste, il software avverte che ha disegnato il 50%, anche se il dato era 60%.

Per avere un diagramma a torta corretto, la somma delle percentuali deve essere 100%.